Izena_____ Data_____

Parkean 10 ume daude, baina 6 joaten dira. Zenbat ume daude parkean orain?

1. DATUAK HARTZEN DITUT	2.ZER ESKATZEN DU PROBLEMAK?
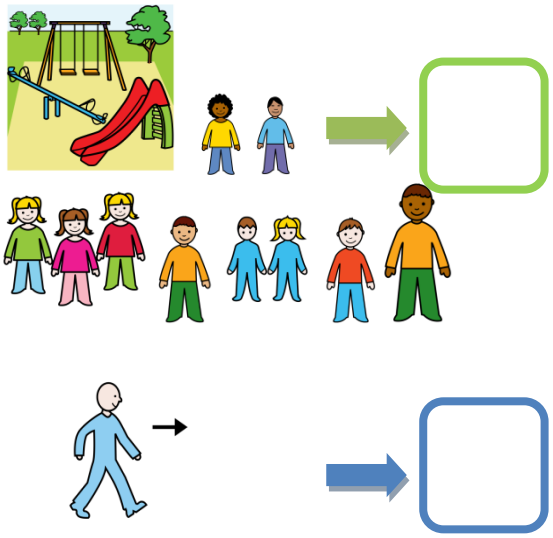	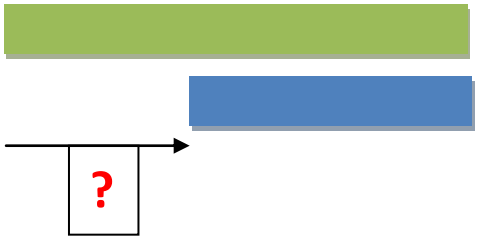
3. ERAGIKETA EGITEN BATUKETA (+) edo KENKETA (-)	**4.** ERANTZUNA EMAN
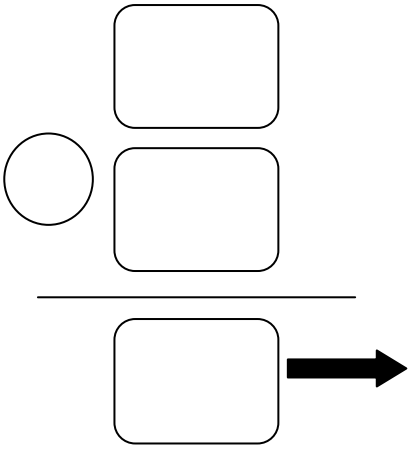	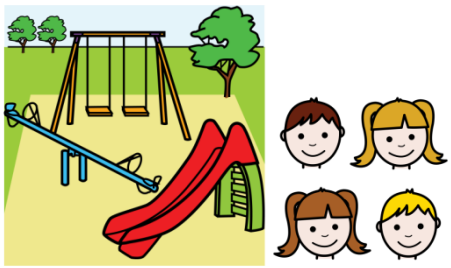 _____ ume geratzen dira parkean.

Autor pictogramas: Sergio Palao **Procedencia:** ARASAAC (http://arasaac.org)
Licencia: CC (BY-NC-SA) **Autora:** Ascensión Aguilar Idáñez **Traducido por:** Ana Gobea

Frutontzi batean 10 laranja daude eta beste batean 3 madari. Zenbat fruta dago guztira?

1. DATUAK HARTZEN DITUT	2.ZER ESKATZEN DU PROBLEMAK?
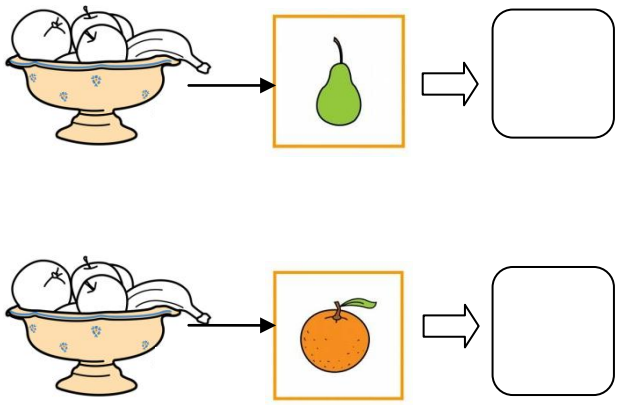	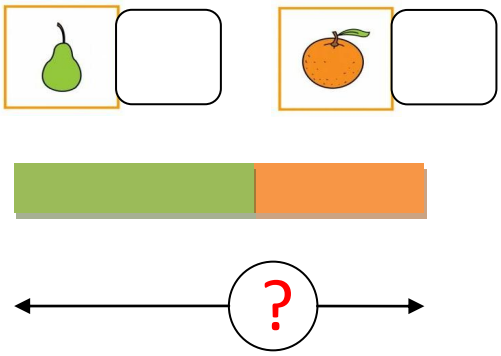
. ERAGIKETA EGITEN BATUKETA (+) edo KENKETA (-)	4. ERANTZUNA EMAN
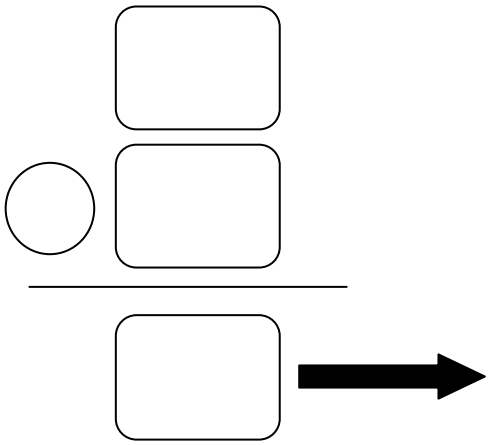	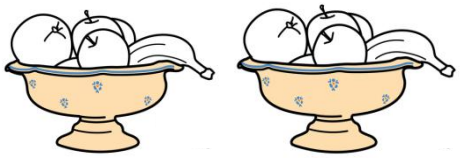 Guztira_____ _____ daude.

Autor pictogramas: Sergio Palao **Procedencia:** ARASAAC (http://arasaac.org)
Licencia: CC (BY-NC-SA) **Autora:** Ascensión Aguilar Idáñez **Traducido por:** Ana Gobea

Hozkailuan 12 yogurta daude. Arianek 2 yogurta jaten ditu. Zenbat yogurta daude orain hozkailuan?

1.DATUAK HARTZEN DITUT:	2.ZER ESKATZEN DU PROBLEMAK?
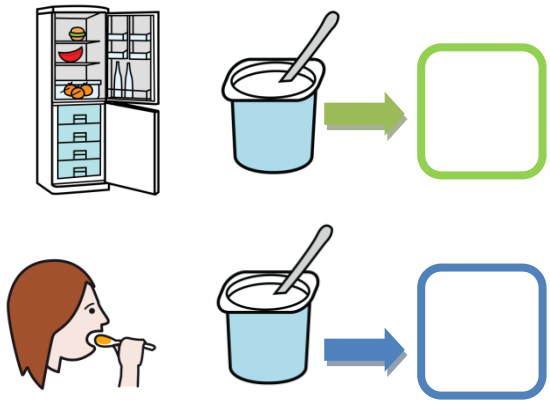	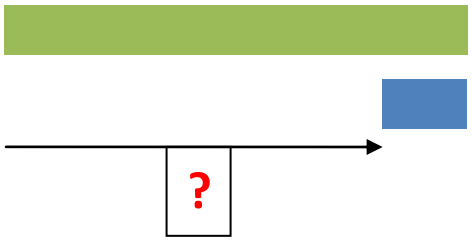
ERAGIKETA EGITEN BATUKETA (+) edo KENKETA (-)	5. ERANTZUNA EMAN
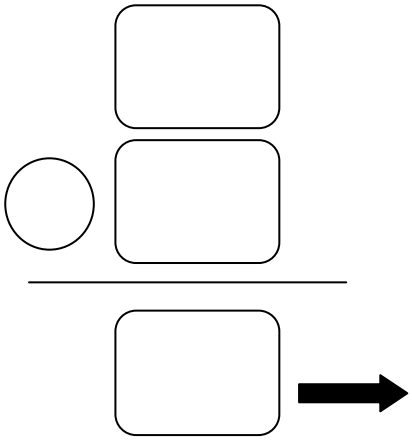	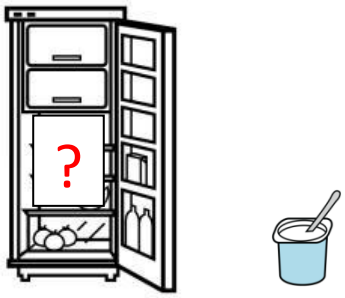 Hozkailuan _____ yogurta geratzen dira.

Autor pictogramas: Sergio Palao **Procedencia:** ARASAAC (http://arasaac.org)
Licencia: CC (BY-NC-SA) **Autora:** Ascensión Aguilar Idáñez **Traducido por:** Ana Gobea

Anaren urtebetetzean 13 puxika gorri jarri dute eta 12 berde. Zenbat puxika jarri dute guztira?

1.DATUAK HARTZEN DITUT:	2.ZER ESKATZEN DU PROBLEMAK?
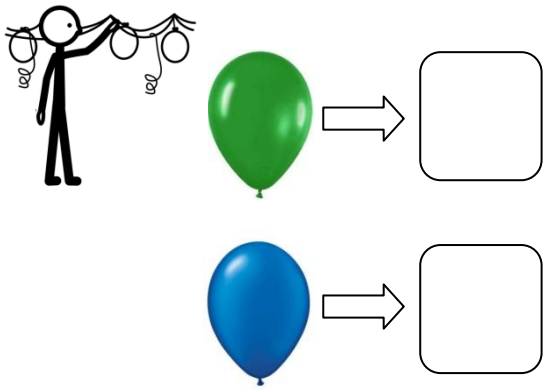	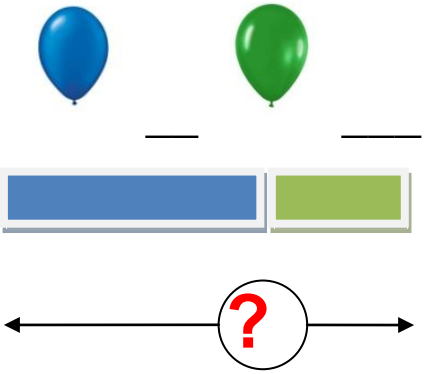
3. ERAGIKETA EGITEN BATUKETA (+) edo KENKETA (-)	4. ERANTZUNA EMAN
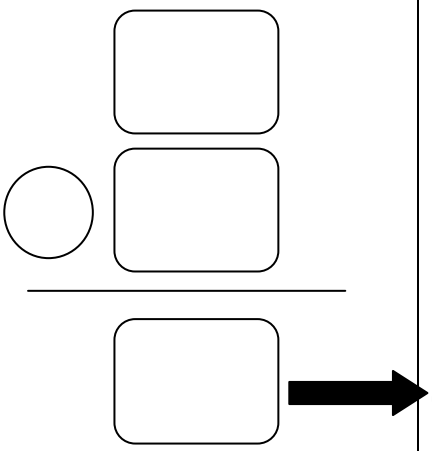	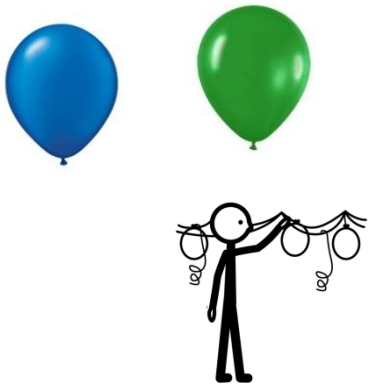 Guztira _____ _____.

Autor pictogramas: Sergio Palao **Procedencia:** ARASAAC (http://arasaac.org)
Licencia: CC (BY-NC-SA) **Autora:** Ascensión Aguilar Idáñez **Traducido por:** Ana Gobea