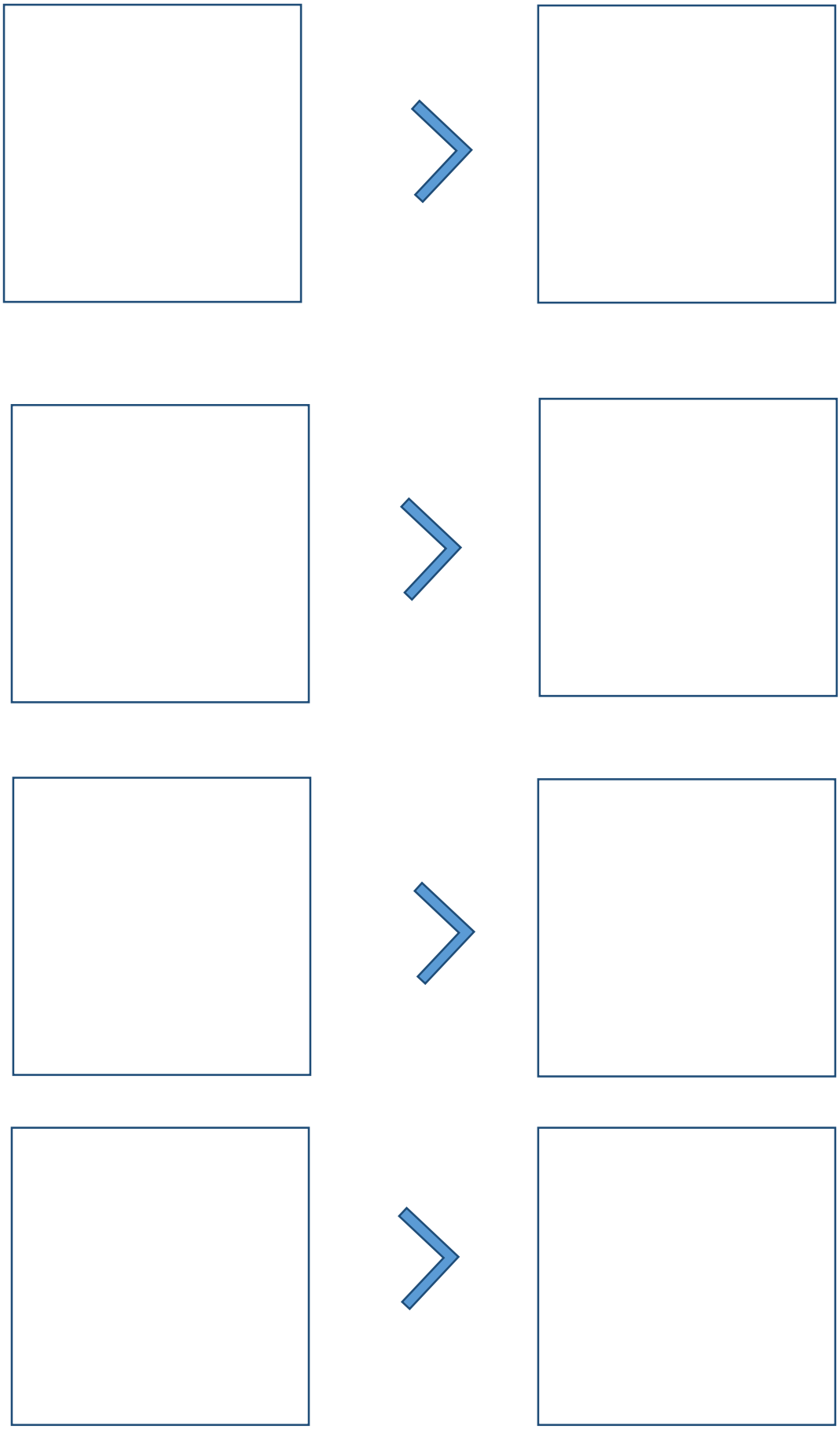

¿Quién tiene más dinero ?

Autor pictogramas: Sergio *Palao* **Procedencia:** *ARASAAC (http://arasaac.org)* **Licencia:** *CC (BY-NC-SA)*
Autor: *Idoya Pérez Barbat*

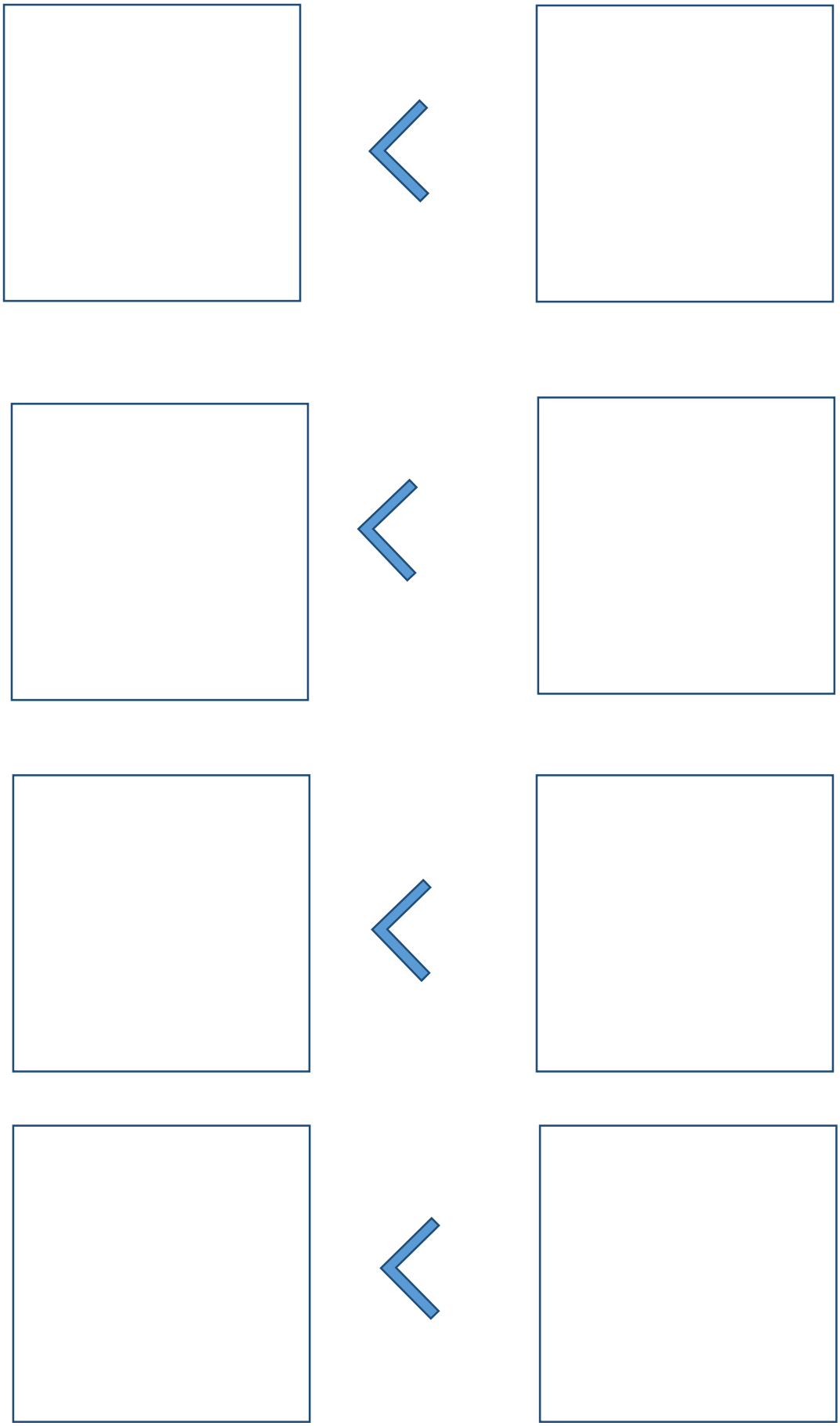

¿Quién tiene menos dinero ?

Autor pictogramas: Sergio *Palao* **Procedencia:** *ARASAAC (http://arasaac.org)* **Licencia:** *CC (BY-NC-SA)*
Autor: *Idoya Pérez Barbat*

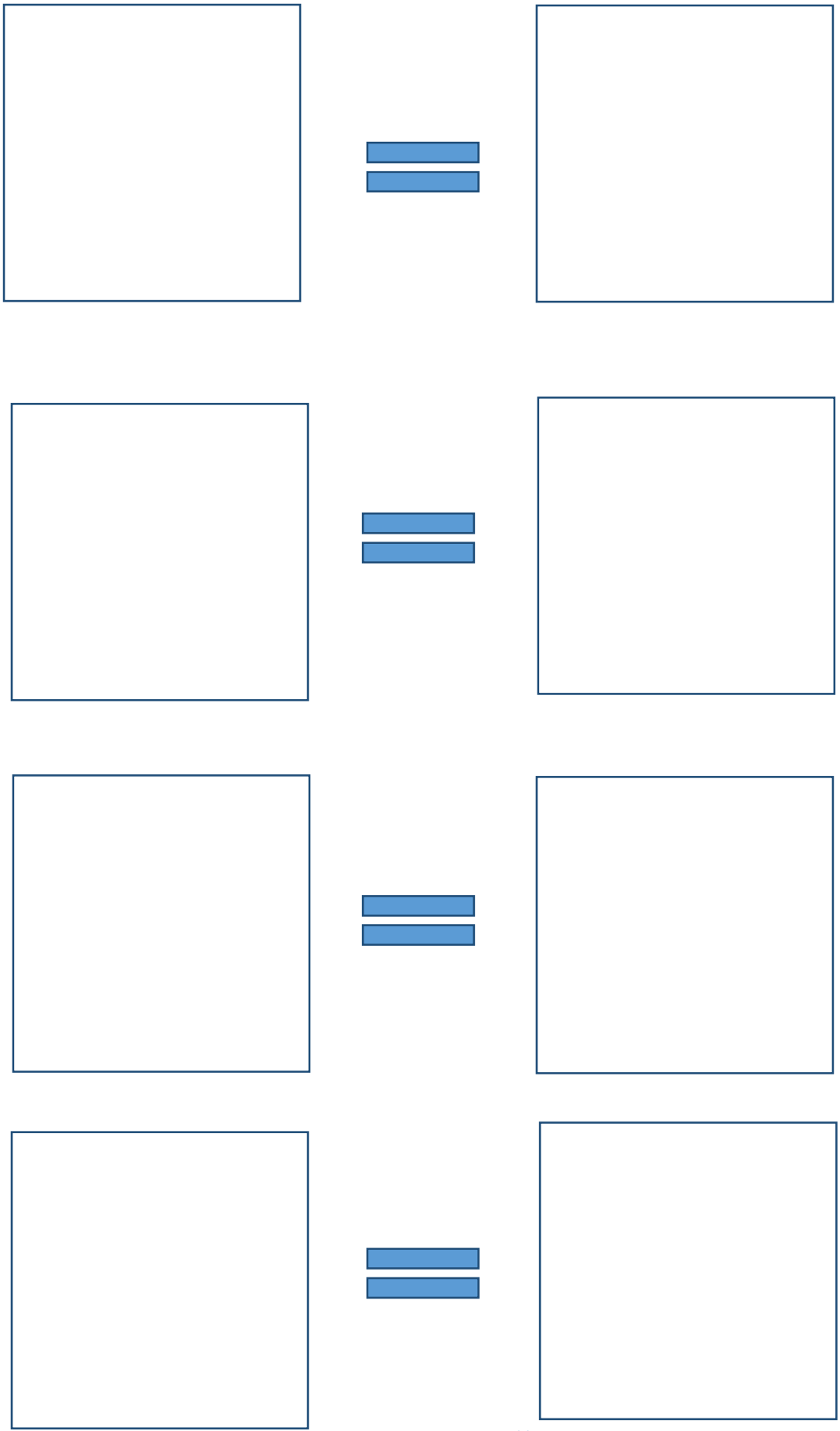

Tienen la misma cantidad de dinero

Autor pictogramas: Sergio *Palao* **Procedencia:** *ARASAAC (http://arasaac.org)* **Licencia:** *CC (BY-NC-SA)*
Autor: *Idoya Pérez Barbat*

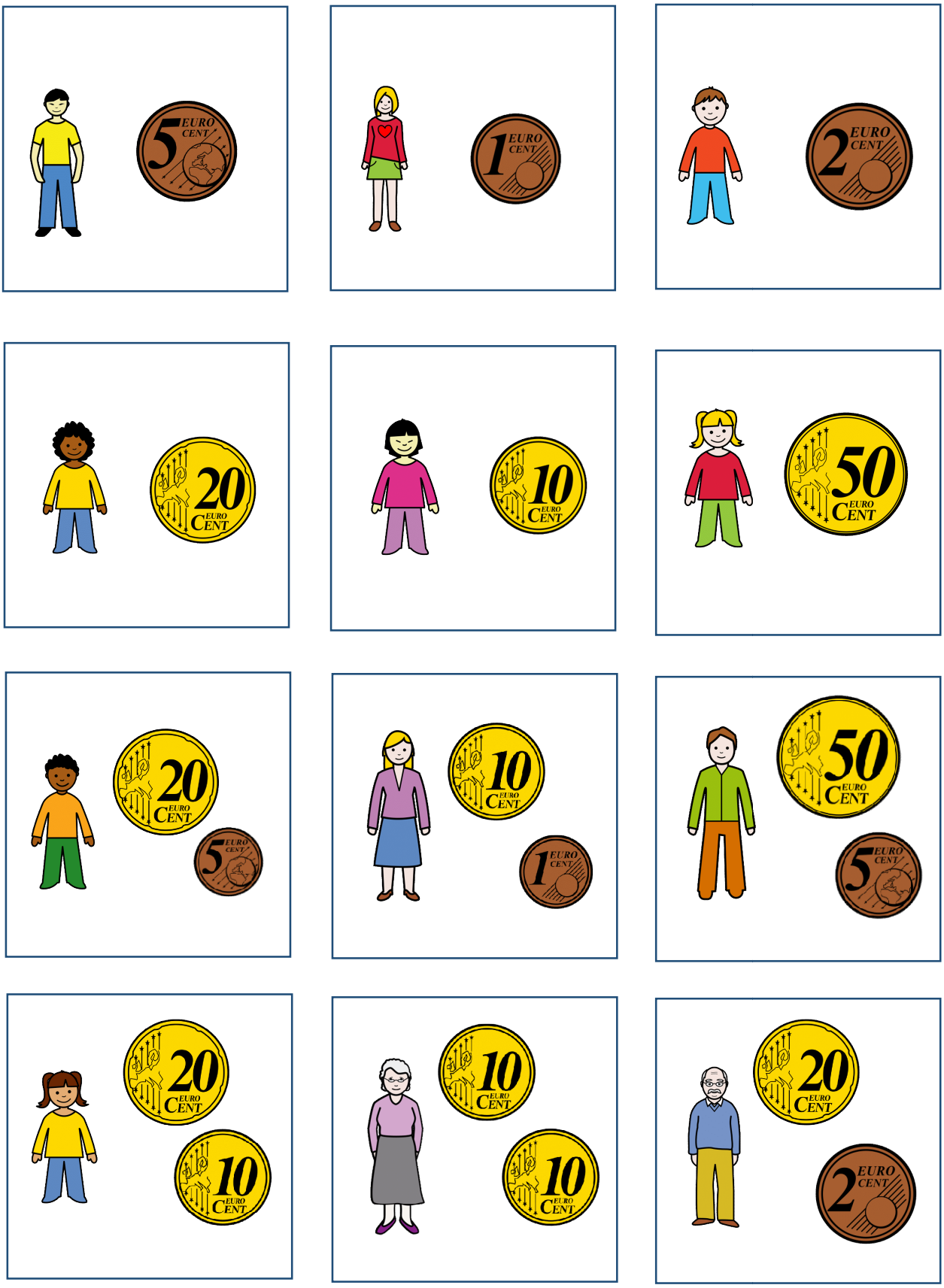

Autor pictogramas: Sergio *Palao* **Procedencia:** *ARASAAC (http://arasaac.org)* **Licencia:** *CC (BY-NC-SA)*
Autor: *Idoya Pérez Barbat*

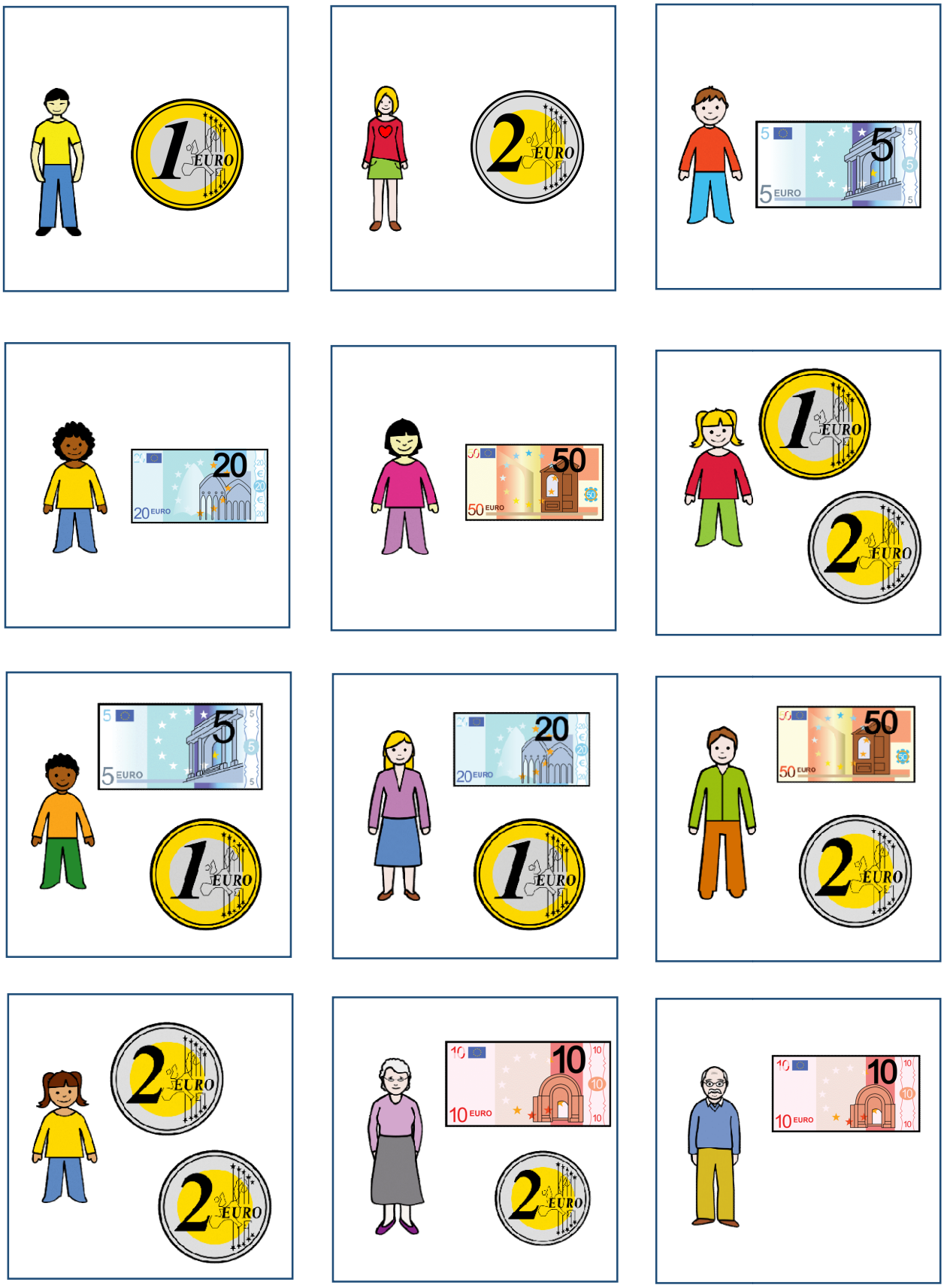

Autor pictogramas: Sergio *Palao* **Procedencia:** *ARASAAC (http://arasaac.org)* **Licencia:** *CC (BY-NC-SA)*
Autor: *Idoya Pérez Barbat*

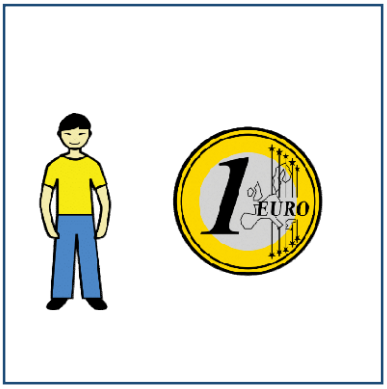

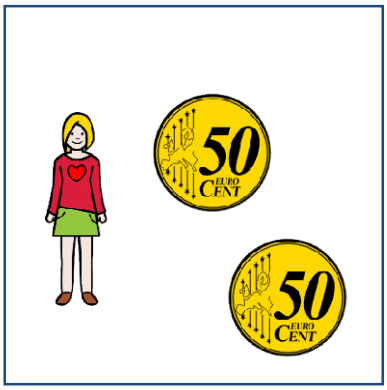

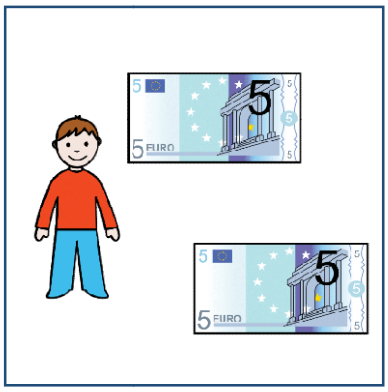

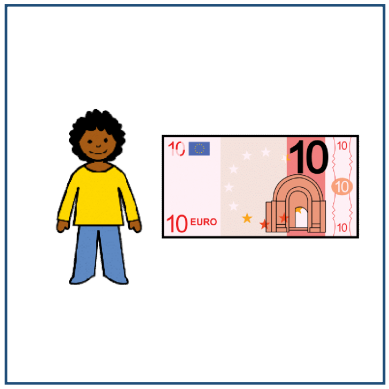

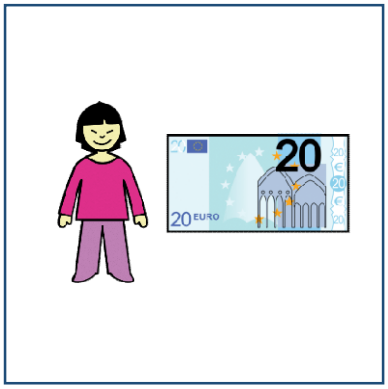

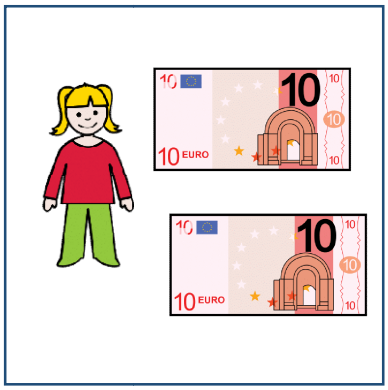

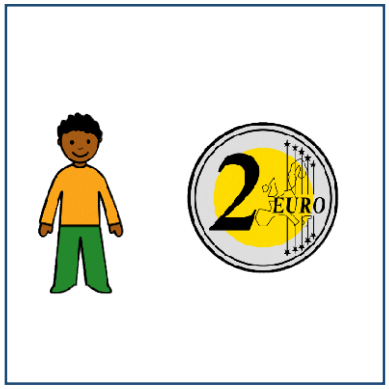

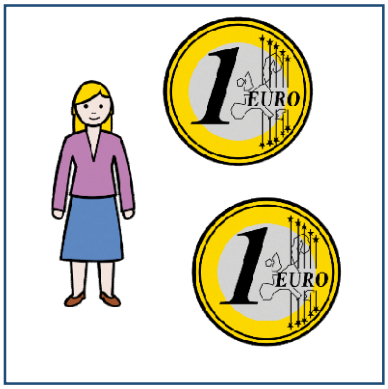

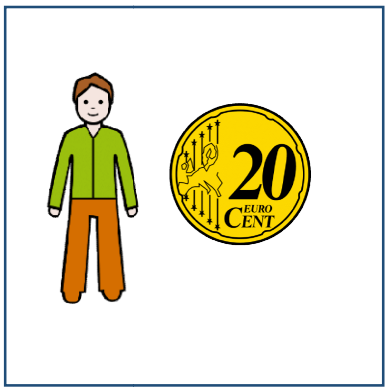

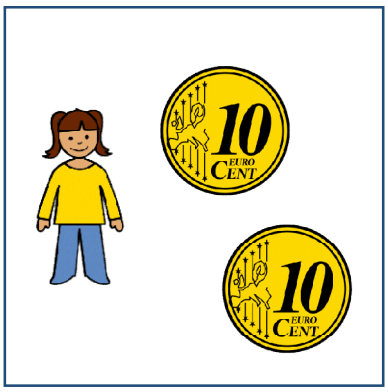

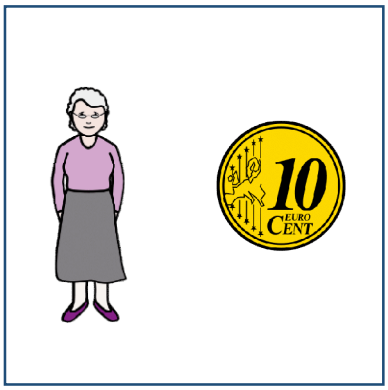

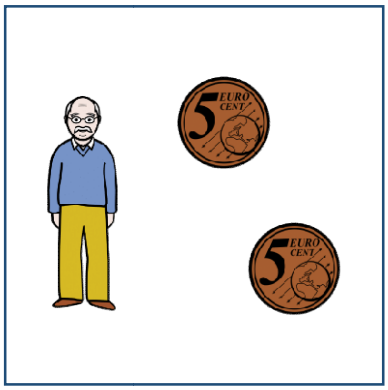

Autor pictogramas: Sergio *Palao* **Procedencia:** *ARASAAC (http://arasaac.org)* **Licencia:** *CC (BY-NC-SA)*
Autor: *Idoya Pérez Barbat*