Problemas manipulativos

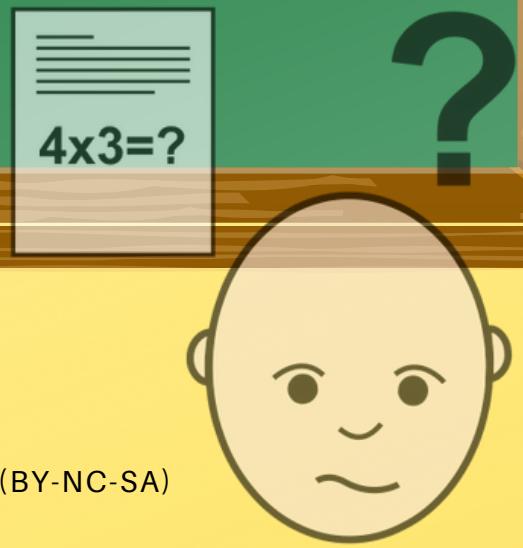

Autor pictogramas: Sergio Palao Procedencia: ARASAAC (http://arasaac.org) Licencia: CC (BY-NC-SA)

Autor: Patricia Camármol Aguilar @chapo.tea

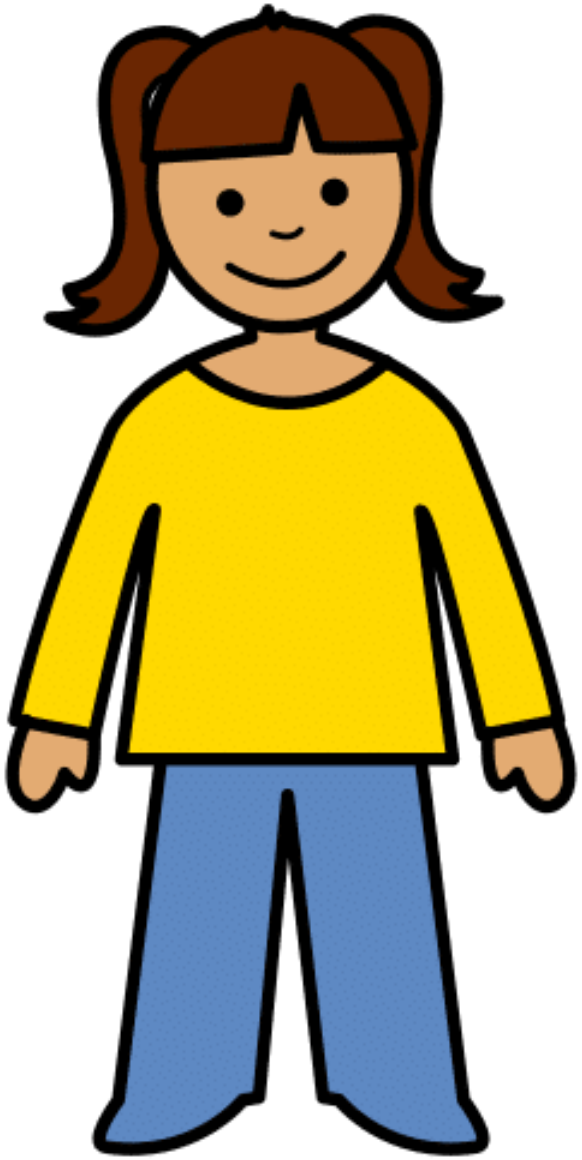

Juan tiene ___ caramelos y su amiga Laura le da ___ caramelos más. ¿Cuántos caramelos tiene ahora Juan?

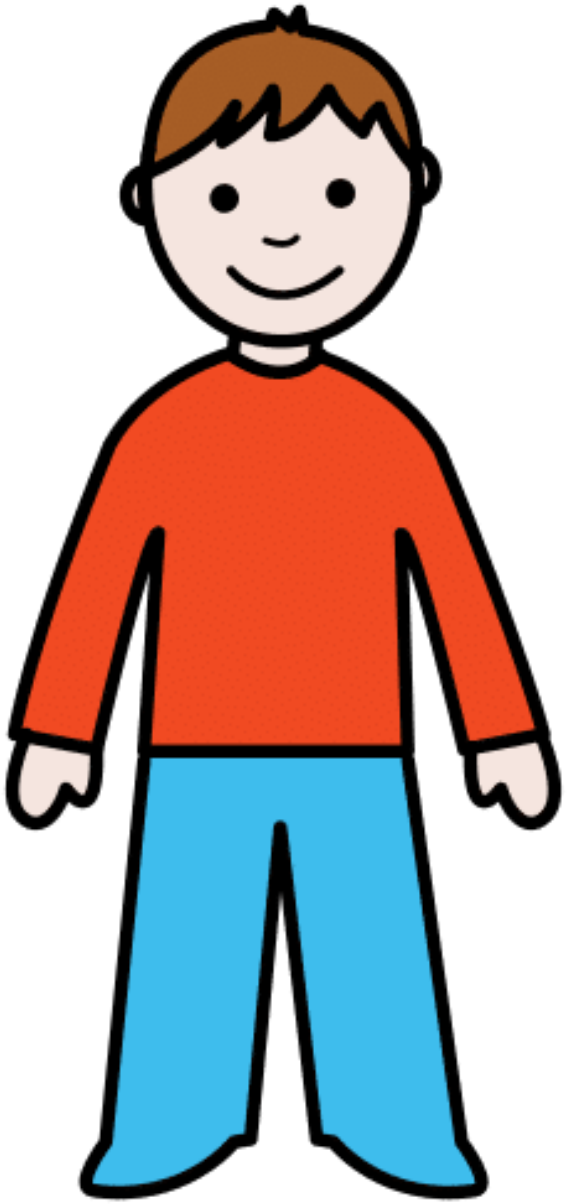

Luis tiene ___ caramelos. Se come ___ caramelos. ¿Cuántos caramelos le quedan a Luis?

Ana tiene ___ caramelos. Pedro tiene ___ caramelos. ¿Quién tiene más caramelos? ¿Cuántos más?

Autor pictogramas: Sergio Palao Procedencia: ARASAAC (http://arasaac.org) Licencia: CC (BY-NC-SA)
Autor: Patricia Camármol Aguilar @chapo.tea

Autor pictogramas: Sergio Palao Procedencia: ARASAAC (http://arasaac.org) Licencia: CC (BY-NC-SA)
Autor: Patricia Camármol Aguilar @chapo.tea

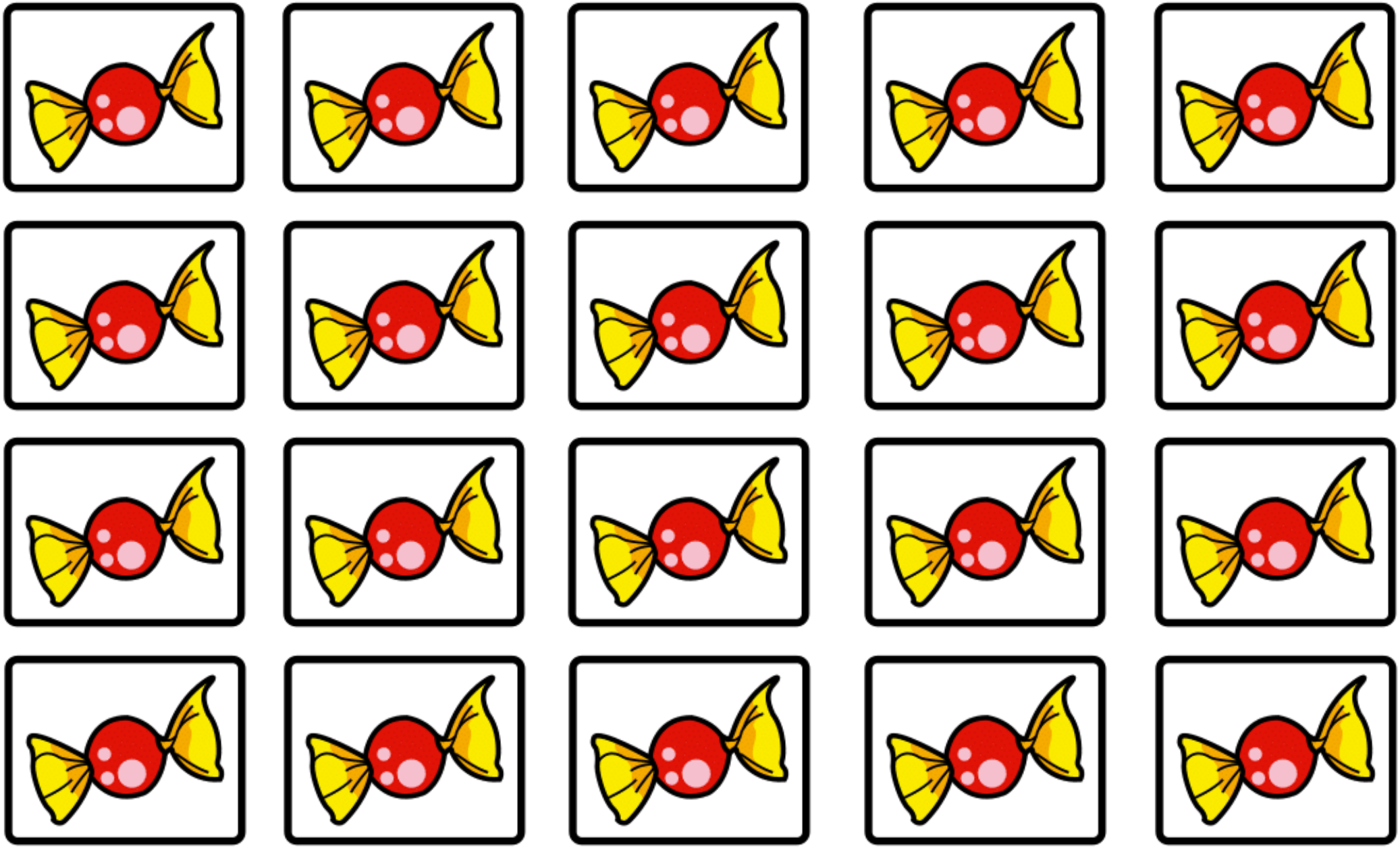

Autor pictogramas: Sergio Palao Procedencia: ARASAAC (http://arasaac.org) Licencia: CC (BY-NC-SA)
Autor: Patricia Camármol Aguilar @chapo.tea

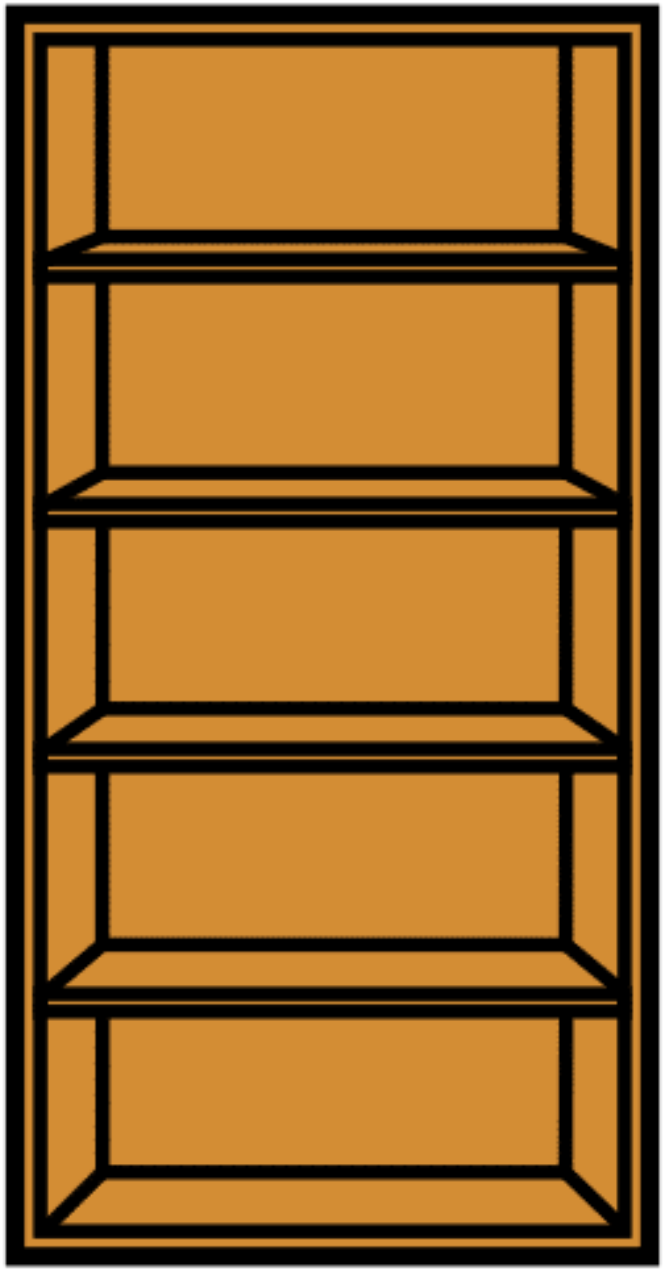

En la estantería de mi habitación tengo ___ libros. Me regalan ___ libros más. ¿Cuántos libros hay ahora en mi estantería?

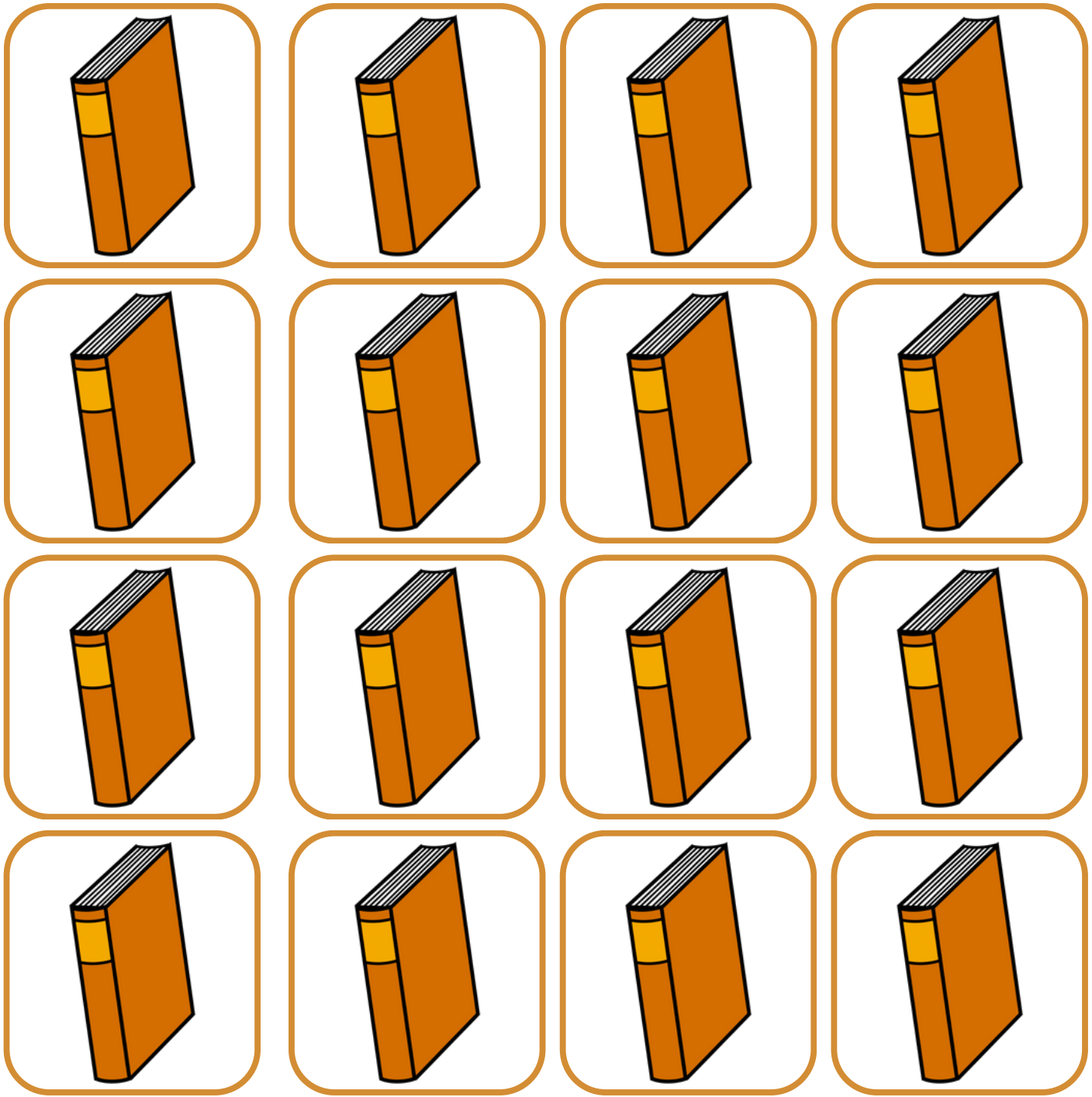

En la estantería de mi habitación tengo ___ libros. Ya me he leído ___. ¿Cuántos libros me faltan por leer?

Autor pictogramas: Sergio Palao Procedencia: ARASAAC (http://arasaac.org) Licencia: CC (BY-NC-SA)
Autor: Patricia Camármol Aguilar @chapo.tea

Autor pictogramas: Sergio Palao Procedencia: ARASAAC (http://arasaac.org) Licencia: CC (BY-NC-SA)
Autor: Patricia Camármol Aguilar @chapo.tea

María tiene ___ globos. Su madre le regala ___ globos más. ¿Cuántos globos tiene ahora María?

Marcos tiene ___ globos, pero al jugar con ellos se le pinchan ___. ¿Cuántos globos le quedan a Marcos?

Sara tiene ___ globos y Manuel ___. ¿Quién tiene más globos? ¿Cuántos más?

Autor pictogramas: Sergio Palao Procedencia: ARASAAC (http://arasaac.org) Licencia: CC (BY-NC-SA)
Autor: Patricia Camármol Aguilar @chapo.tea

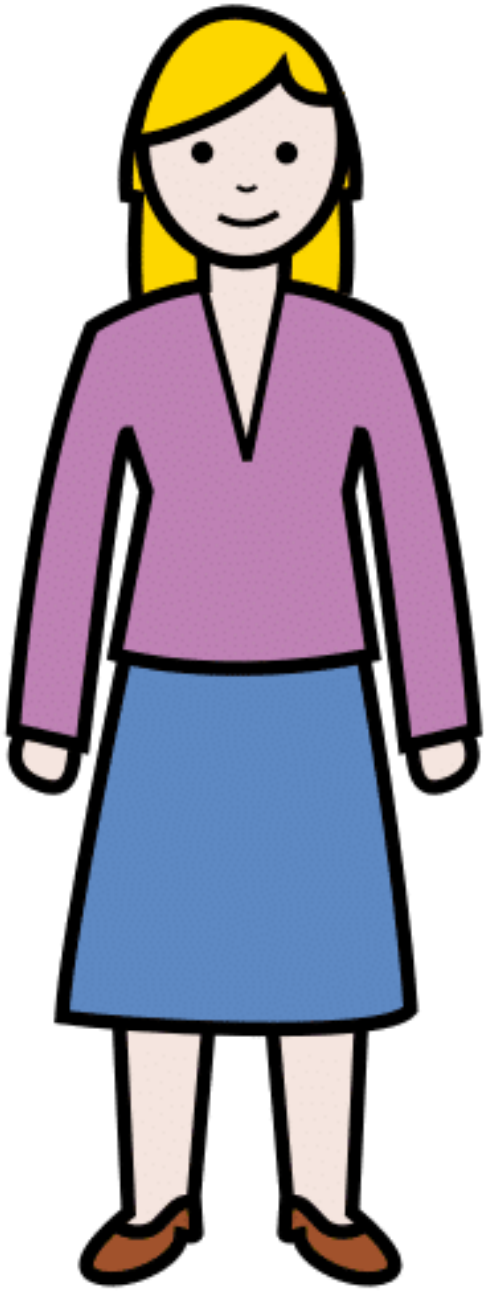

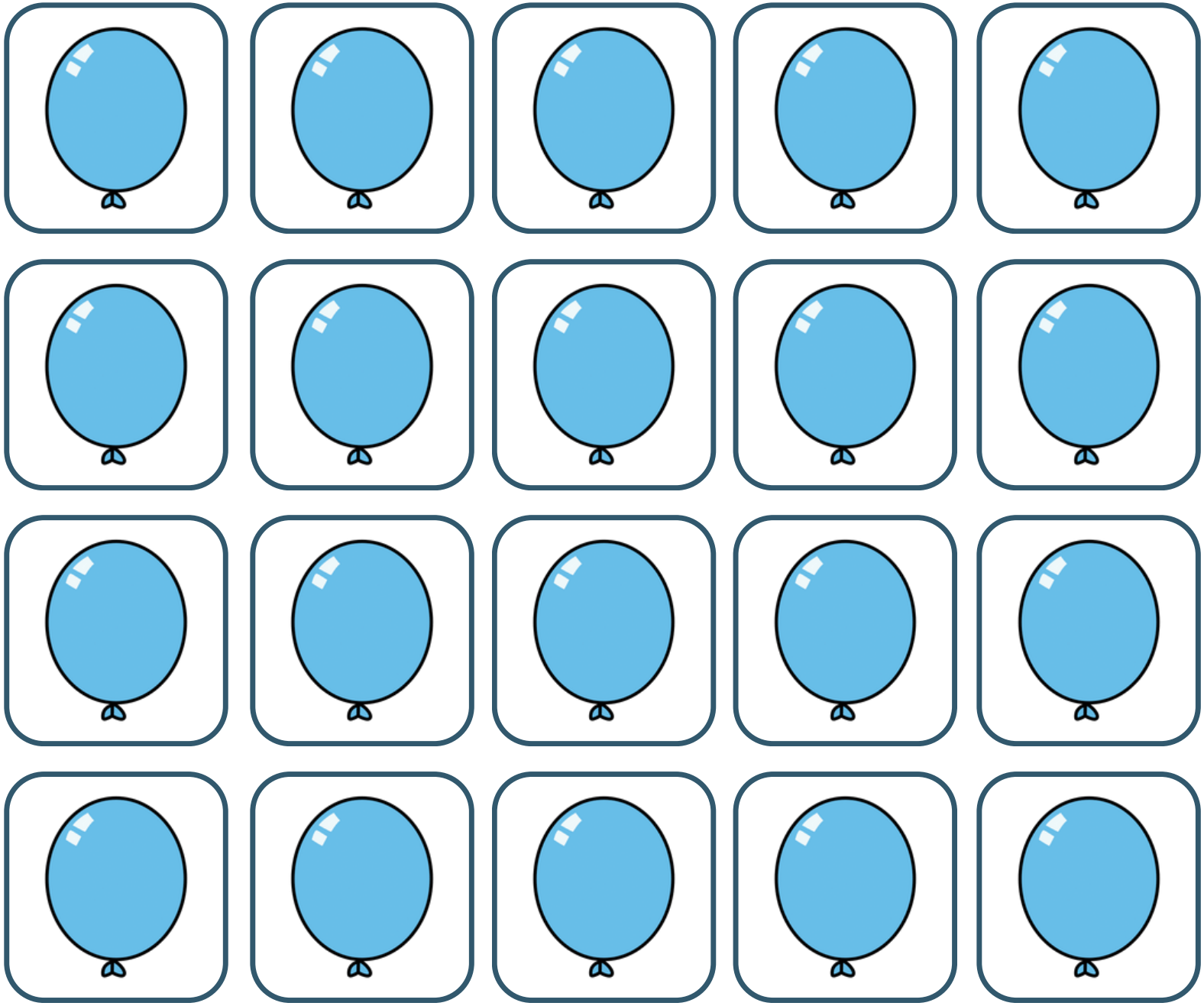

Autor pictogramas: Sergio Palao Procedencia: ARASAAC (http://arasaac.org) Licencia: CC (BY-NC-SA)
Autor: Patricia Camármol Aguilar @chapo.tea

En un estanque hay ___ patos. Llegan ___ patos más. ¿Cuántos patos hay ahora en el estanque?

En un estanque hay ___ patos. Se marchan ___. ¿Cuántos patos hay ahora en el estanque?

Autor pictogramas: Sergio Palao Procedencia: ARASAAC (http://arasaac.org) Licencia: CC (BY-NC-SA)
Autor: Patricia Camármol Aguilar @chapo.tea

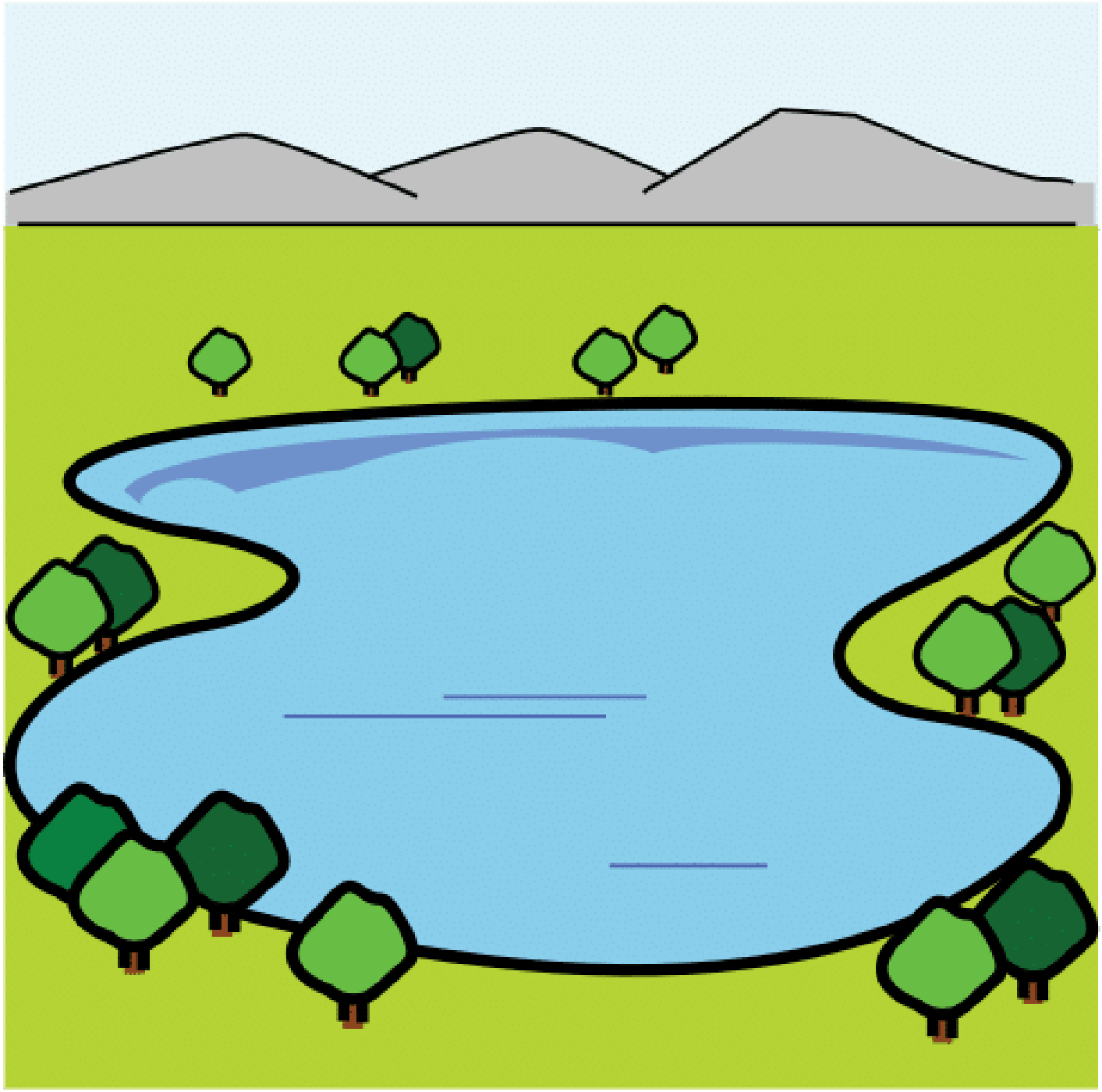

Autor pictogramas: Sergio Palao Procedencia: ARASAAC (http://arasaac.org) Licencia: CC (BY-NC-SA)
Autor: Patricia Camármol Aguilar @chapo.tea

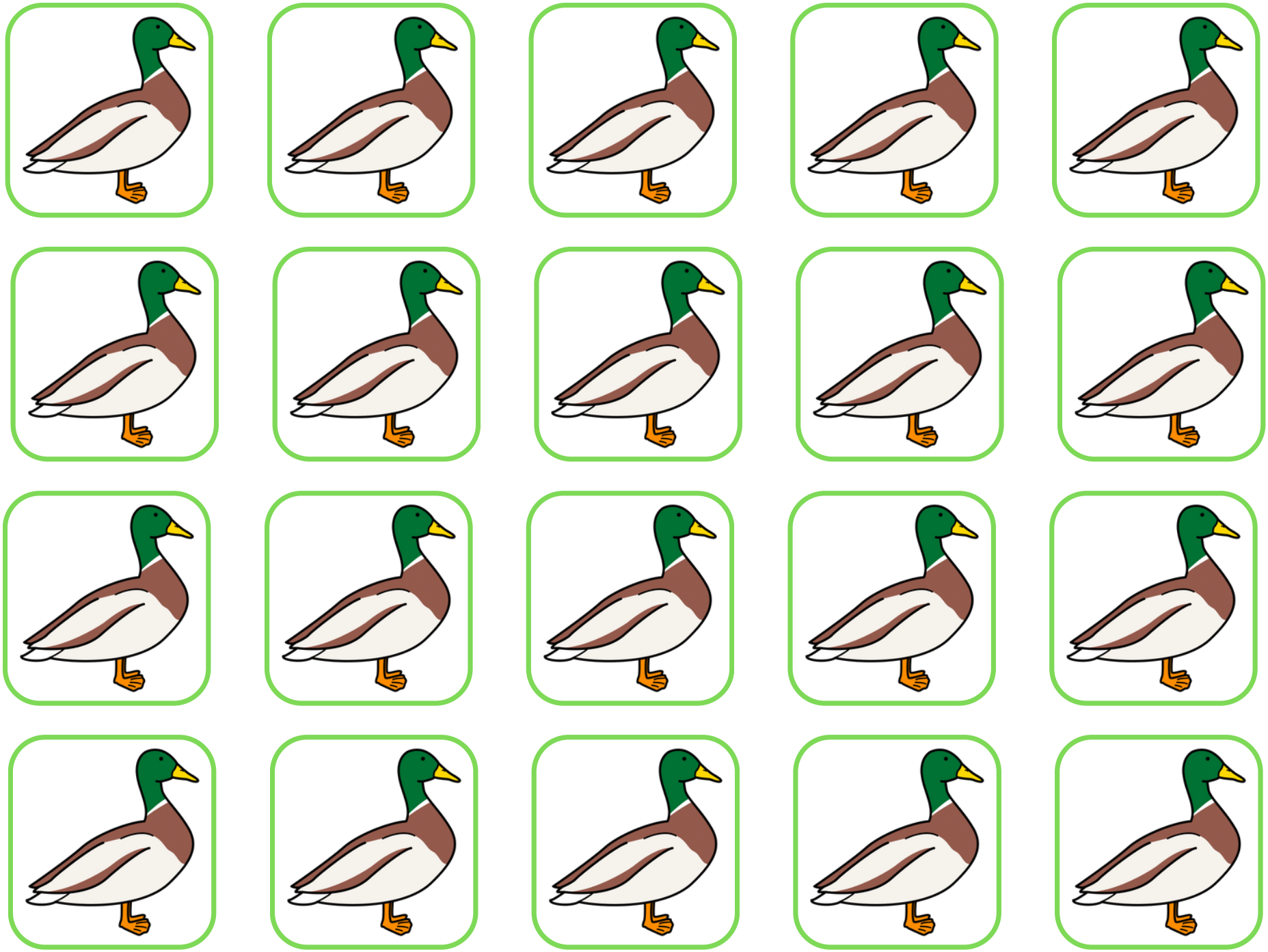

Autor pictogramas: Sergio Palao Procedencia: ARASAAC (http://arasaac.org) Licencia: CC (BY-NC-SA)
Autor: Patricia Camármol Aguilar @chapo.tea

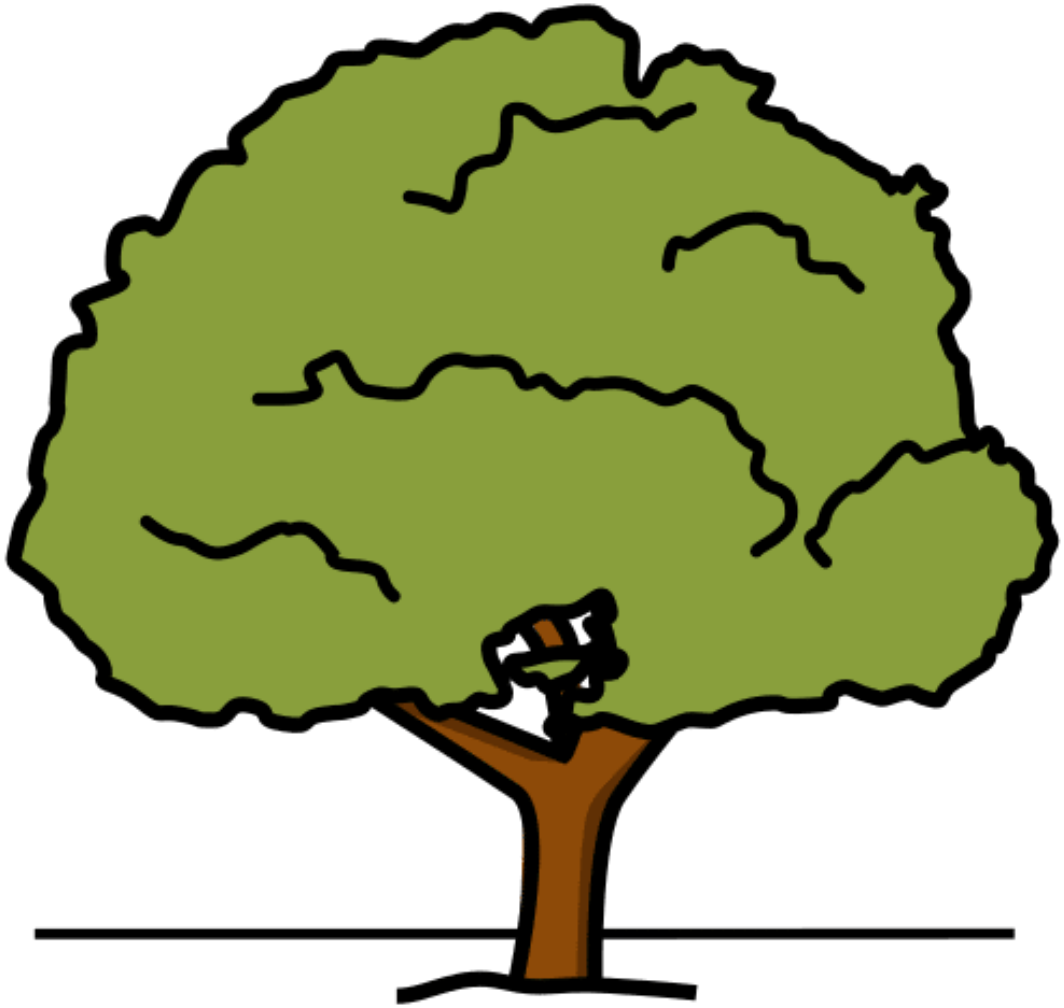

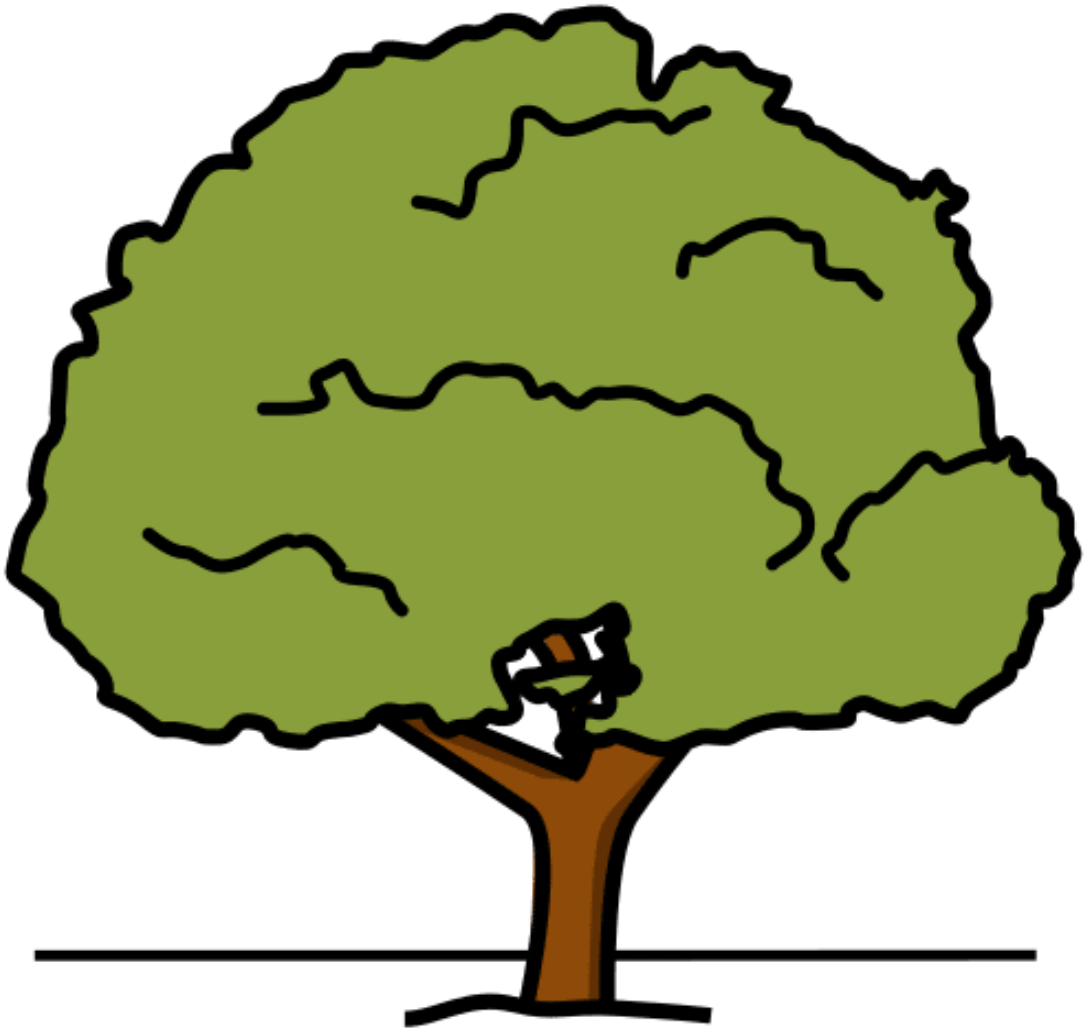

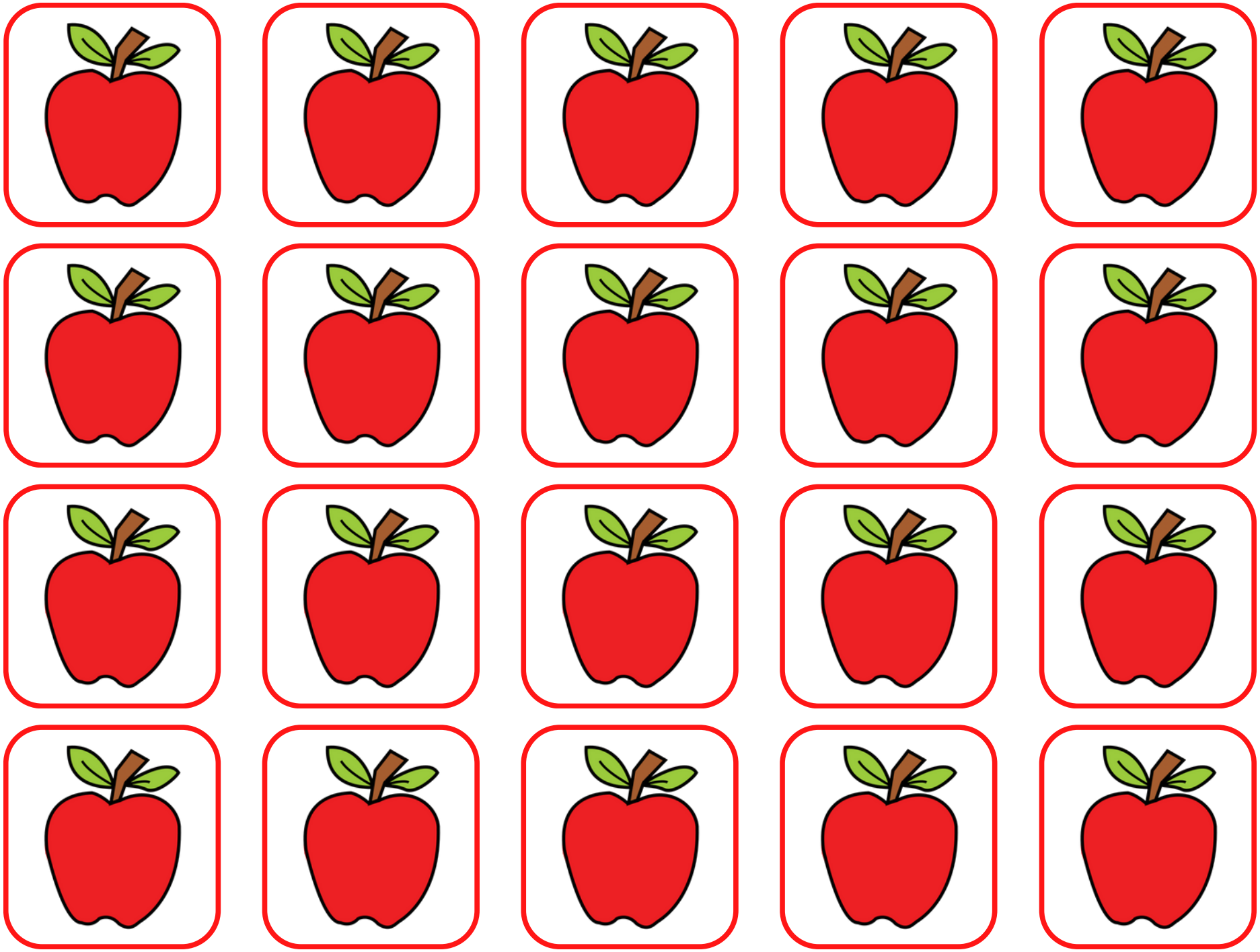

En un árbol hay ___ manzanas y en otro ___. ¿Cuántas manzanas tienen entre los dos árboles?

En un árbol hay ___ manzanas. Se le caen ___. ¿Cuántas mánzanas le quedan al árbol?

Un árbol tiene ___ manzanas y otro ___. ¿Cuál tiene más manzanas? ¿Cuántas más?

Autor pictogramas: Sergio Palao Procedencia: ARASAAC (http://arasaac.org) Licencia: CC (BY-NC-SA)
Autor: Patricia Camármol Aguilar @chapo.tea

Autor pictogramas: Sergio Palao Procedencia: ARASAAC (http://arasaac.org) Licencia: CC (BY-NC-SA)
Autor: Patricia Camármol Aguilar @chapo.tea

Autor pictogramas: Sergio Palao Procedencia: ARASAAC (http://arasaac.org) Licencia: CC (BY-NC-SA)
Autor: Patricia Camármol Aguilar @chapo.tea